©TrafikOnkel Marianne Nysted

# TRAFIKDAG
## 3. KLASSE

Navn:

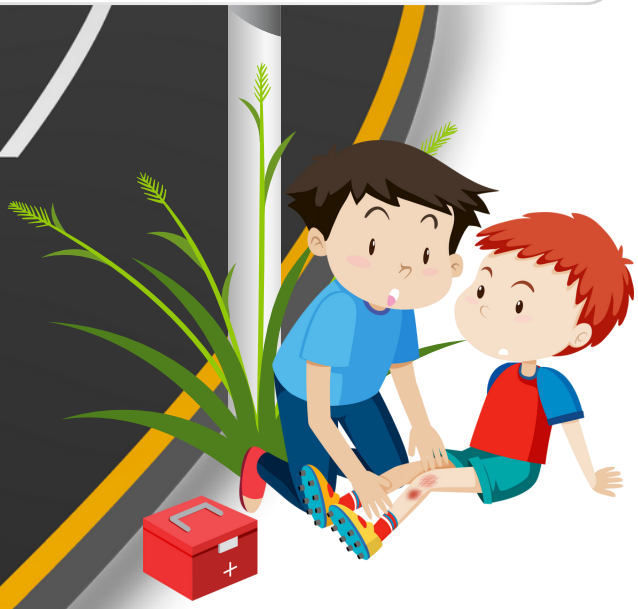

TrafikOnkel

# Ja eller nej?

Cirkel om det rigtige svar

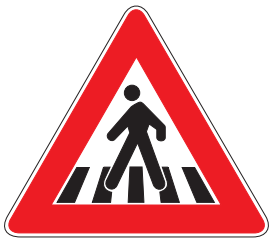

Fodgængerfelt

Ja Nej

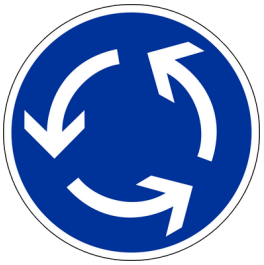

Parkering forbudt

Ja Nej

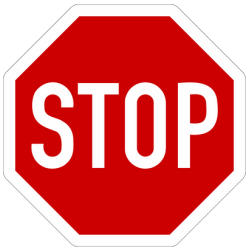

Stop helt op

Ja Nej

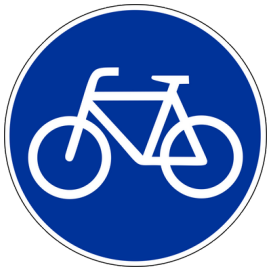

Cyklelsti

Ja Nej

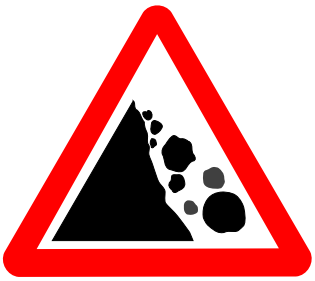

Rundkørsel

Ja Nej

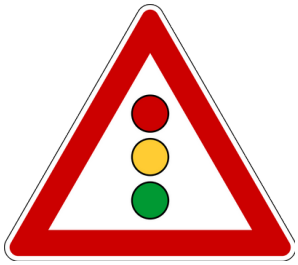

Lyskryds

Ja Nej

TrafikOnkel

# VEJ-SKILTE

## Forbind med streger

| | |
|---|---|
| 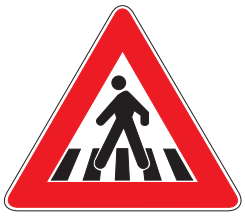 | INGEN ADGANG |
| 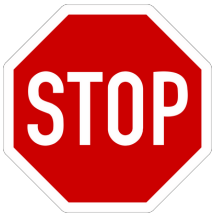  | FODGÆNGER-FELT |
| 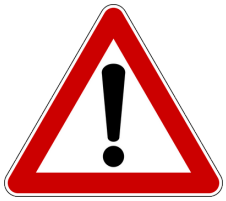 | STOP-SKILT |
| 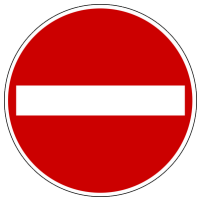 | ADVARSEL |
| 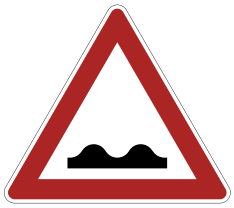 | RUNDKØRSEL |
| 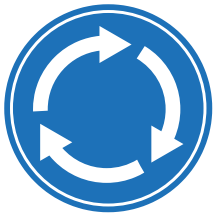 | BUMP PÅ VEJEN |

TrafikOnkel

# LANG, LÆNGERE, LÆNGST

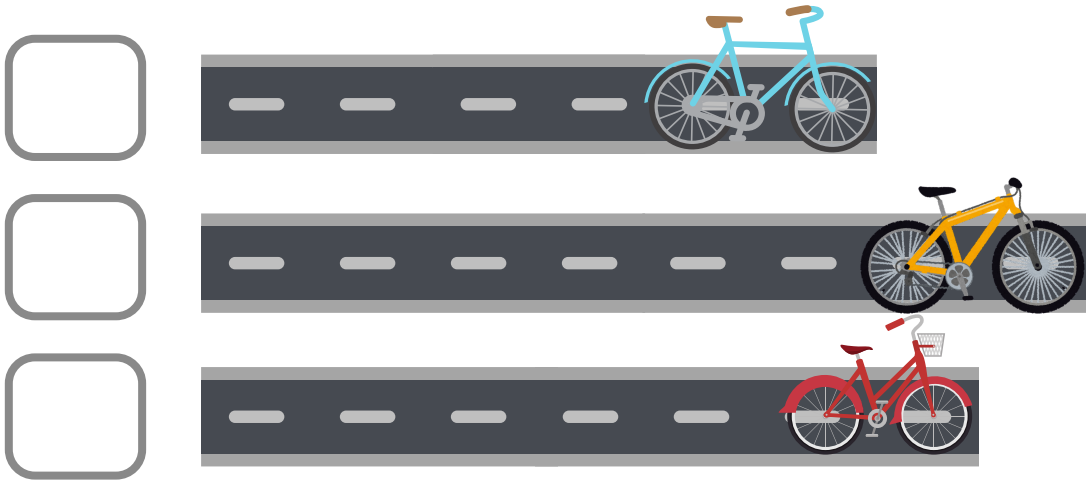

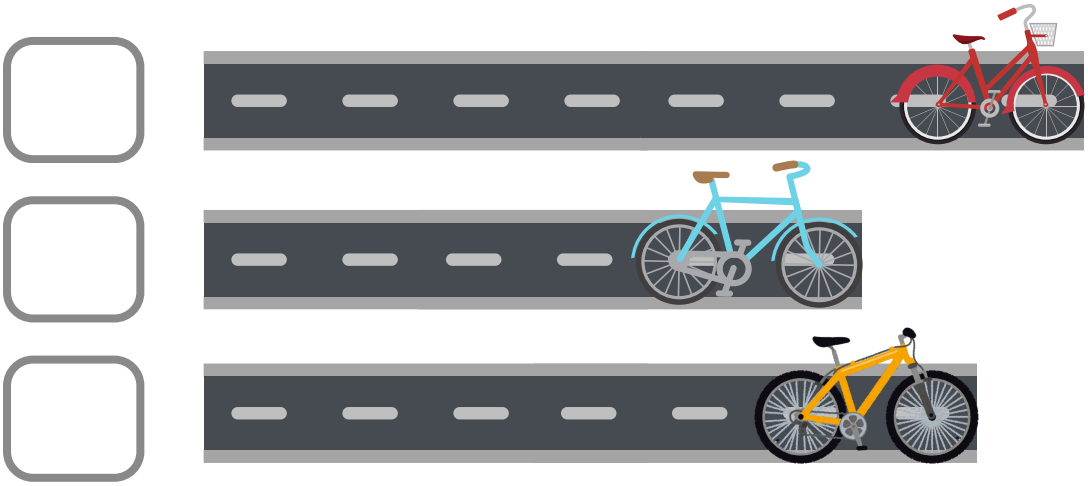

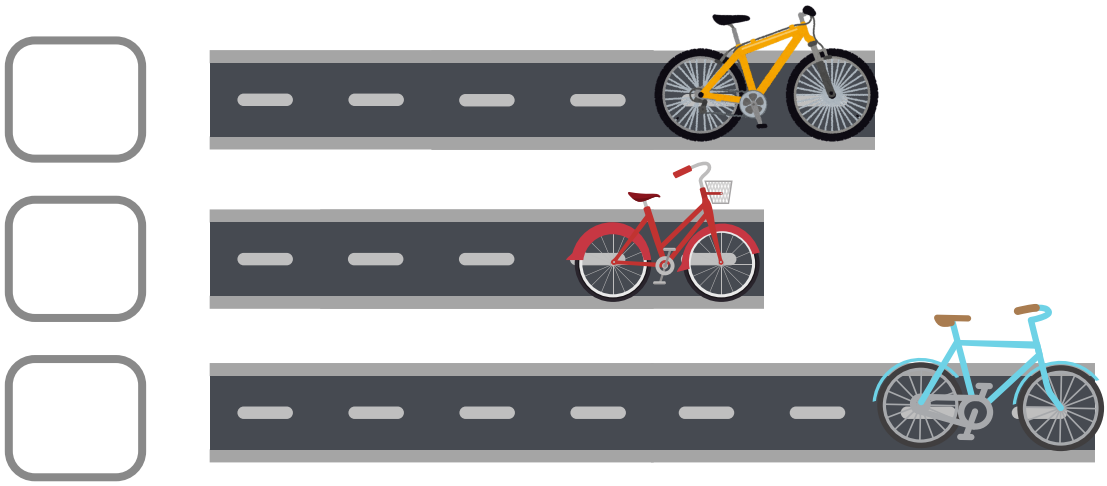

Hvad er rækkefølgen på cyklerne? 1, 2 og 3

# HVILKE TAL MANGLER?

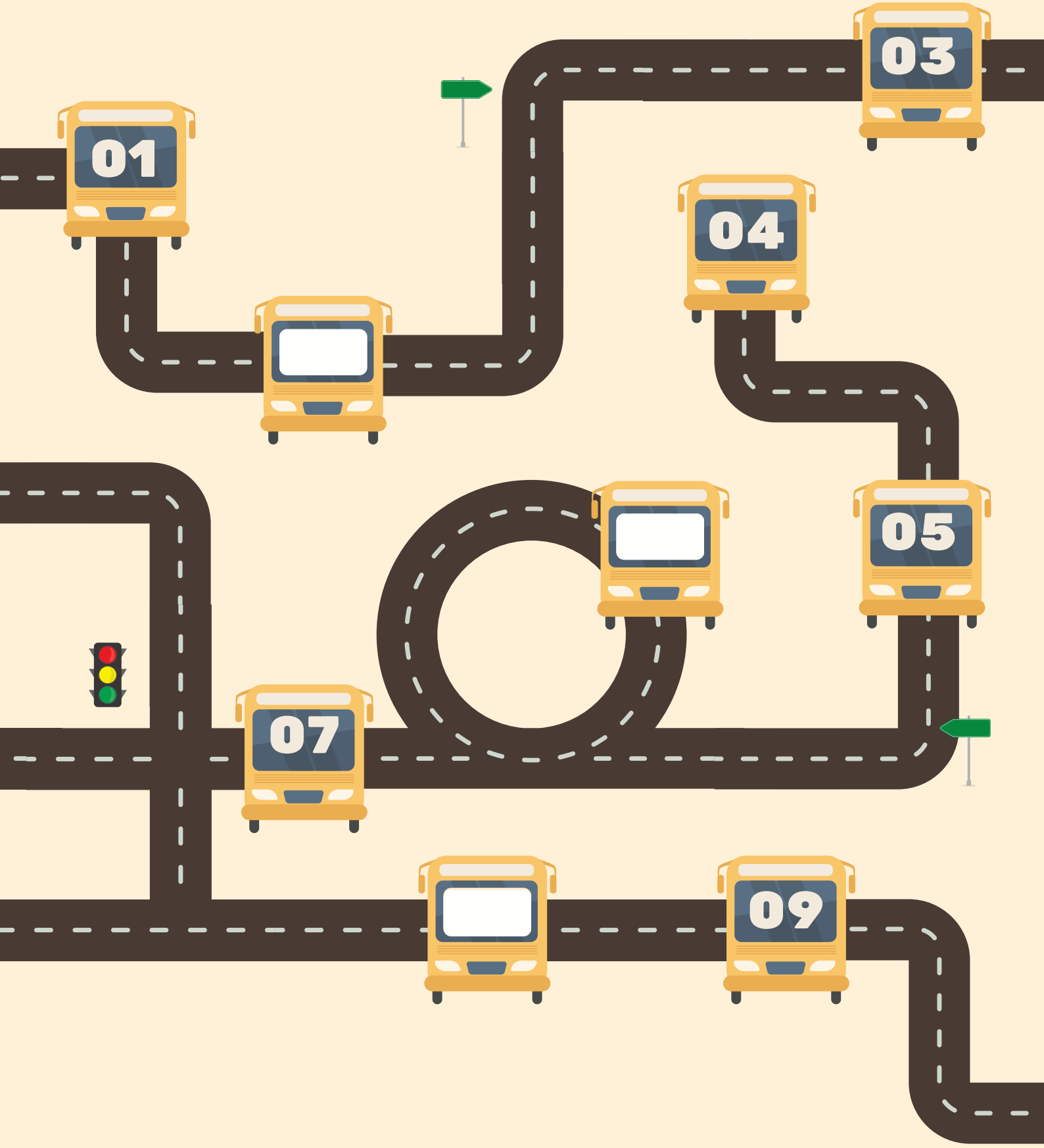

# Højre og venstre

**1**

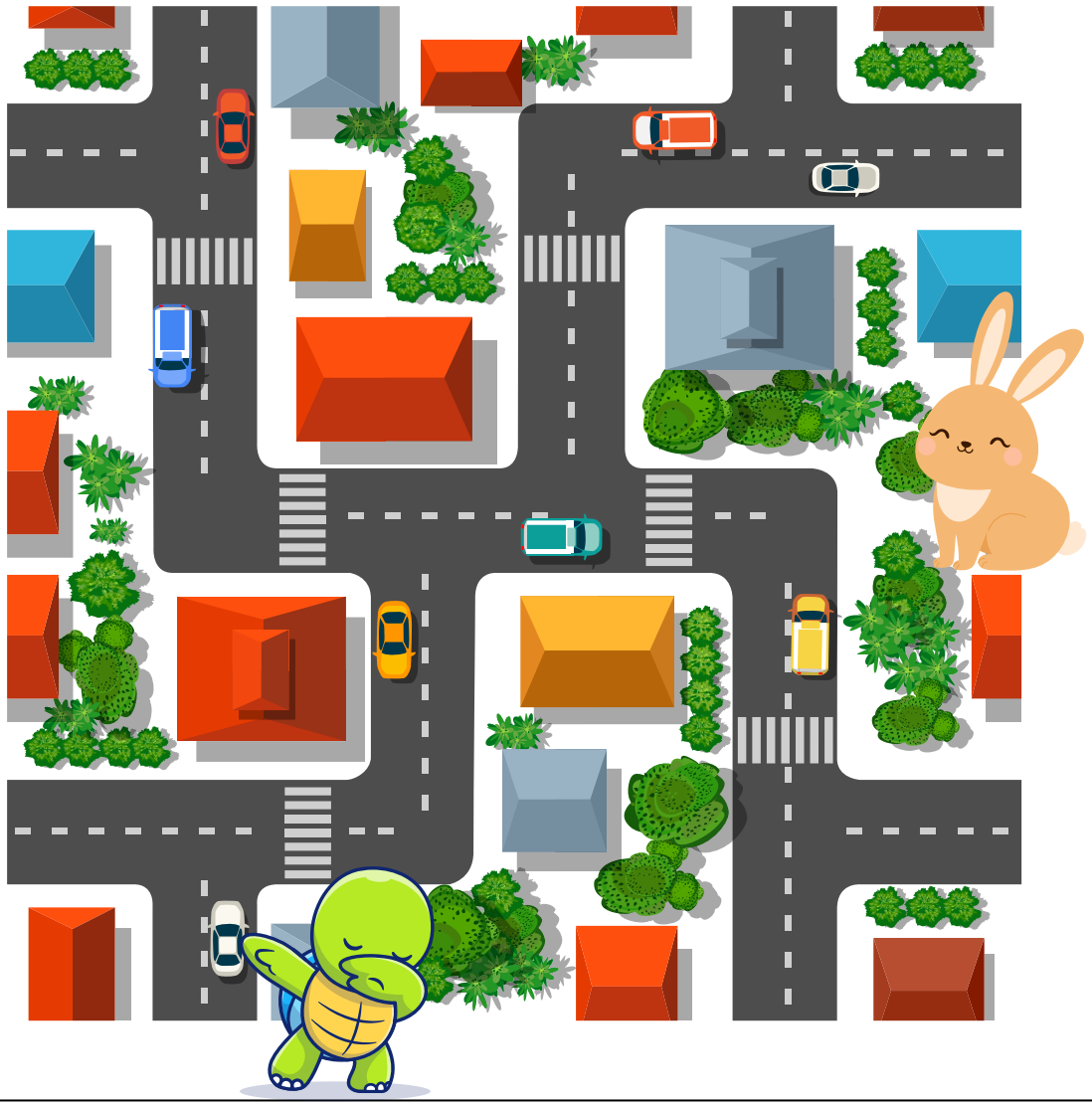

Skildpadden vil gerne besøge sin ven haren.
Skriv hvordan ruten er:

VENSTRE HØJRE FREM TILBAGE FODGÆNGERFELT

# MINE FEM SANSER

Tegn streger mellem ord og billeder

Høre

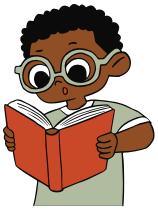

Se

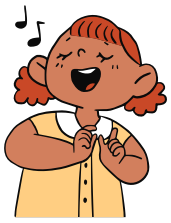

Smage

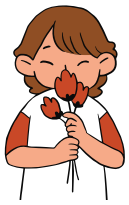

Lugte

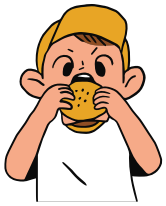

Føle

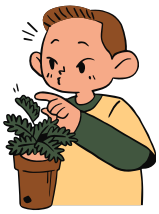

TrafikOnkel

# Sikker cykelvej

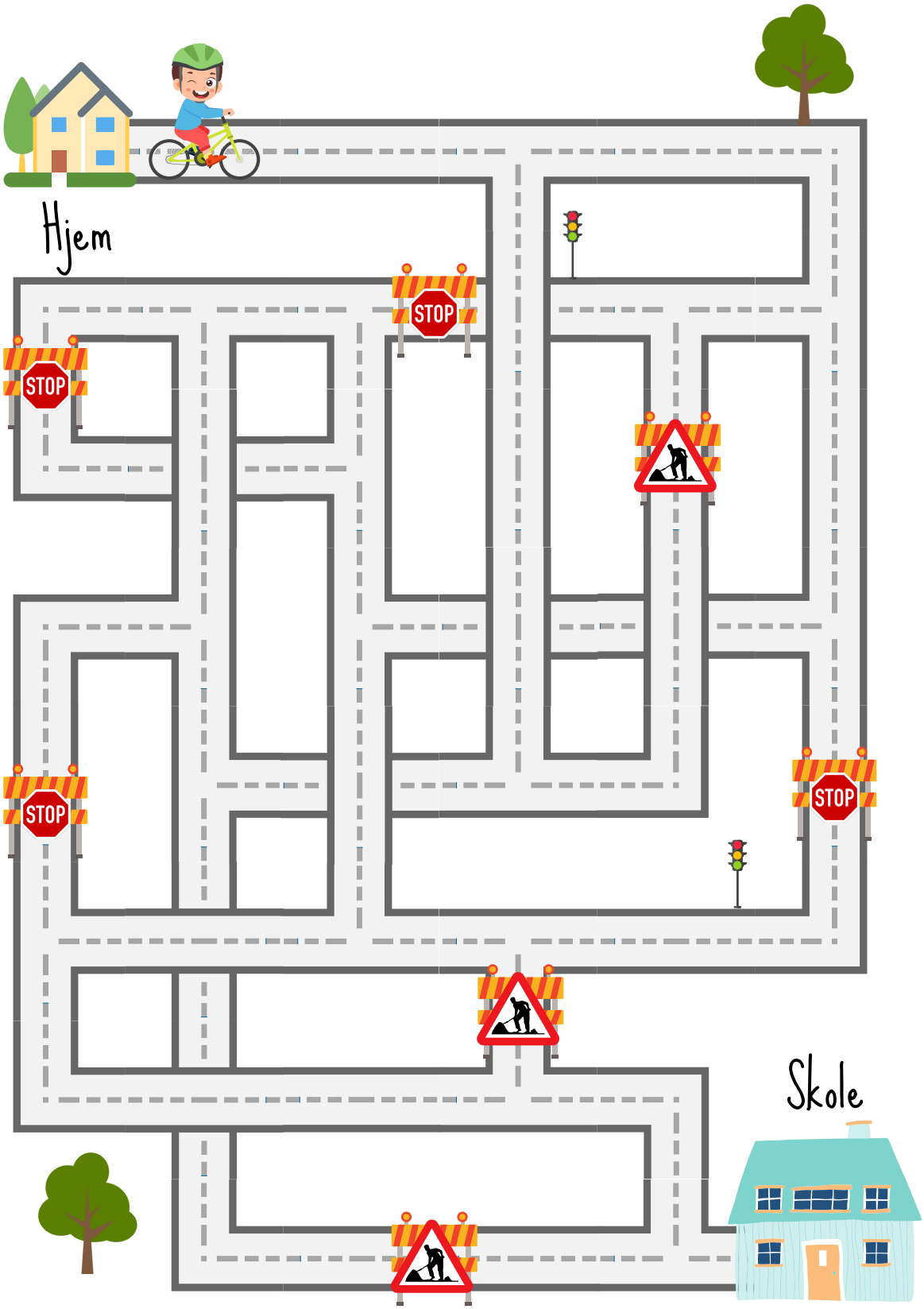

- Find den sikreste cykel-vej til skole

# MINUS

## Løs regnestykkerne

9 –

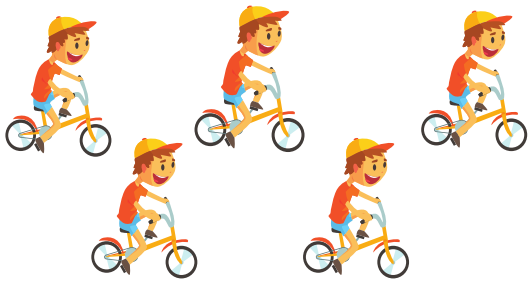

=

6 –

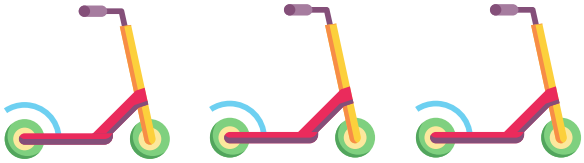

=

8 –

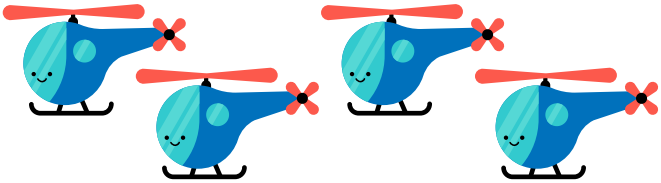

=

7 –

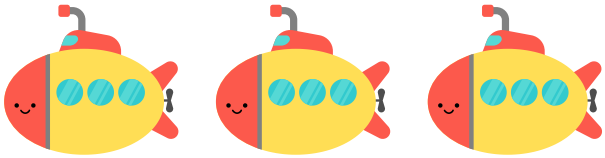

=

9 –

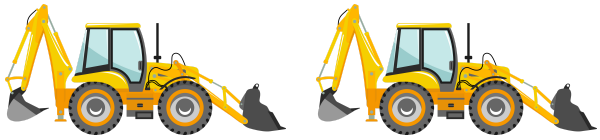

=

TrafikOnkel